Sinusoïde en lijn

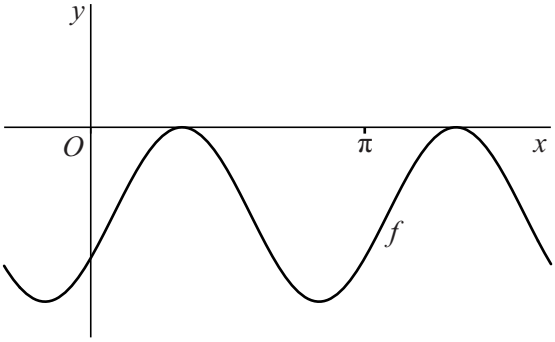

figuur 1

De functie f wordt gegeven door $f(x) = -1 + \sin(2x - \frac{1}{6}\pi)$. De grafiek van f is in figuur 1 weergegeven.

Er zijn vier waarden van x in het interval $0 \leq x \leq 2\pi$ waarvoor geldt $f(x) = -\frac{1}{2}$.

6p **13** Bereken exact deze vier waarden van x.

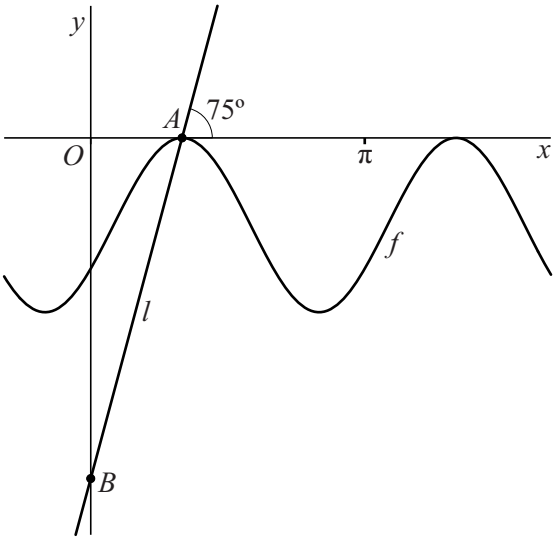

figuur 2

De grafiek van f raakt de x-as in oneindig veel punten. Van deze raakpunten is het punt A het punt met de kleinste positieve x-coördinaat. Door A gaat een stijgende lijn l die een hoek van 75° met de x-as maakt. Punt B is het snijpunt van lijn l met de y-as. Zie figuur 2.

5p **14** Bereken de afstand tussen A en B. Geef je eindantwoord in twee decimalen.

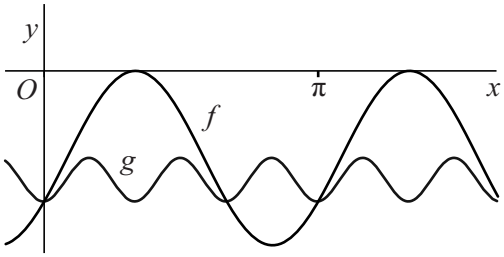

figuur 3

We bekijken nu de functie g. Deze heeft de volgende eigenschappen:

- De grafiek van g is een sinusoïde.
- De periode van de grafiek van g is drie keer zo klein is als de periode van de grafiek van f.
- De amplitude van de grafiek van g is vier keer zo klein als de amplitude van de grafiek van f.
- Een laagste punt van de grafiek van g valt samen met het snijpunt van de grafiek van f met de y-as. Zie figuur 3.

Functie g heeft een functievoorschrift van de volgende vorm:

$$g(x) = d + a \cdot \cos(bx)$$

Hierin zijn a, b en d getallen.

5p **15** Bereken exact voor elk van deze drie getallen een mogelijke waarde.

Let op: de laatste vraag van dit examen staat op de volgende pagina.